EJERCICIOS DE TONALIDADES 6

Escribe en cada cuadro la tonalidad Mayor y menor correspondiente.

A 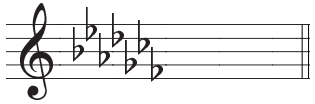

B 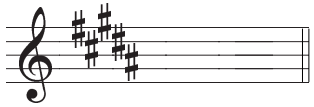

C 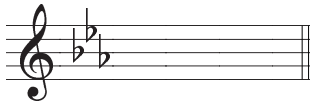

D 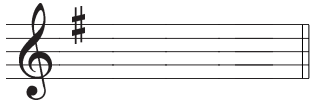

E 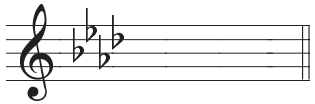

F 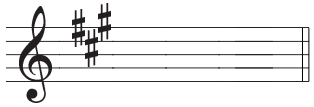

Escribe las armaduras correspondientes a la tonalidad indicada.

G 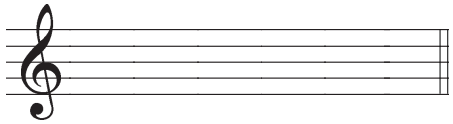 Sol bemol Mayor

H 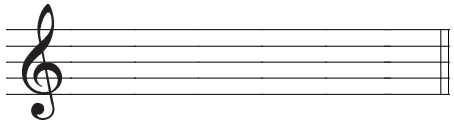 Si Mayor

I 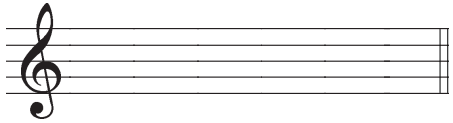 Do sostenido menor

J 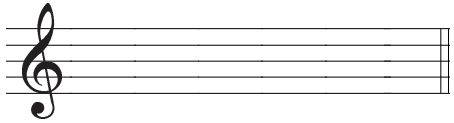 Si bemol menor